Verdelen

Daniëlle moet de volgende vruchten eerlijk verdelen!
Omcirkel de hoeveelheden!

1.

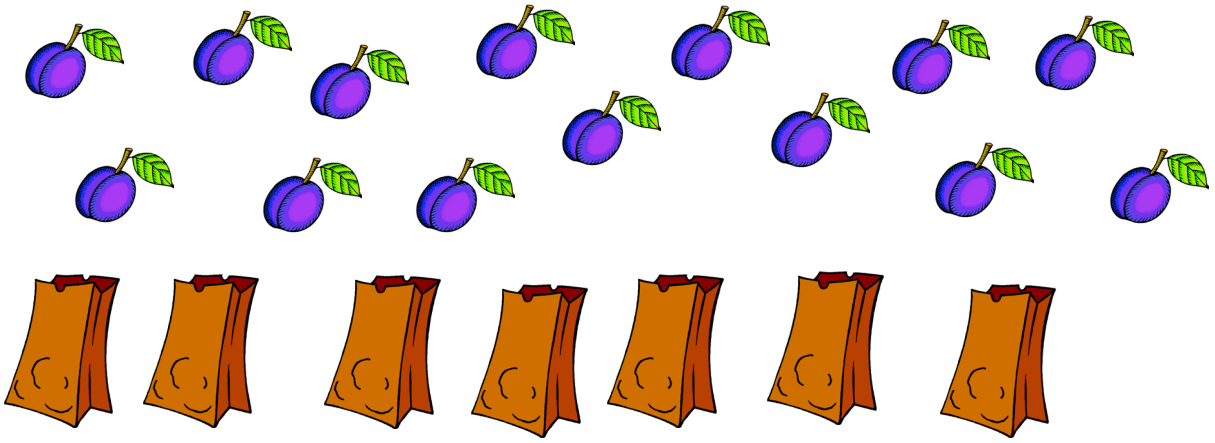

Daniëlle heeft 14 pruimen. Er worden steeds 2 pruimen in een zak gedaan.

2.

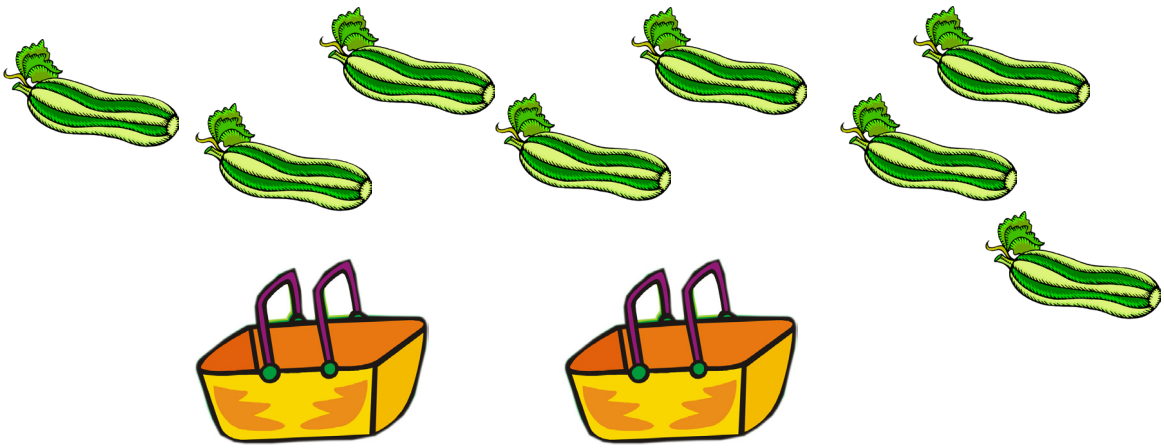

Daniëlle heeft 8 courgettes. Er worden steeds 4 courgettes in de mand gelegd.

3.

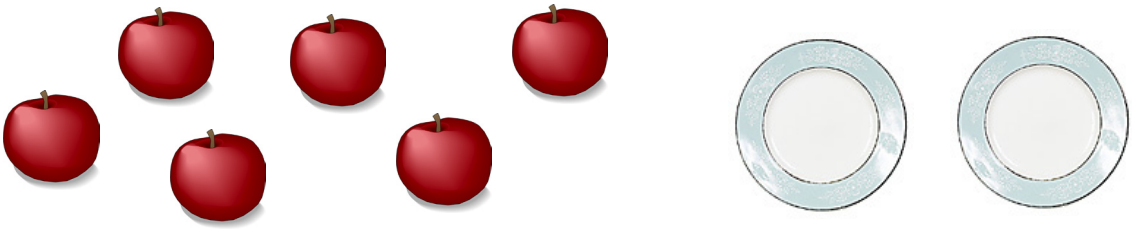

Daniëlle heeft 6 appels. Er worden steeds 3 appels op een bord gelegd.

JI © Aduis

4.

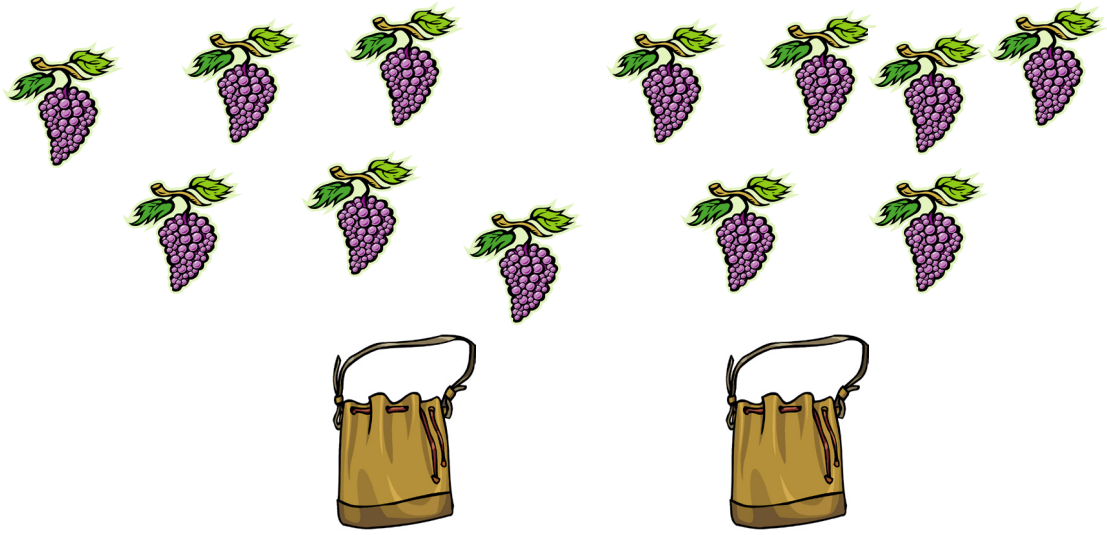

Daniëlle heeft 12 trossen druiven. Er worden steeds 6 trossen in een zak gedaan.

5.

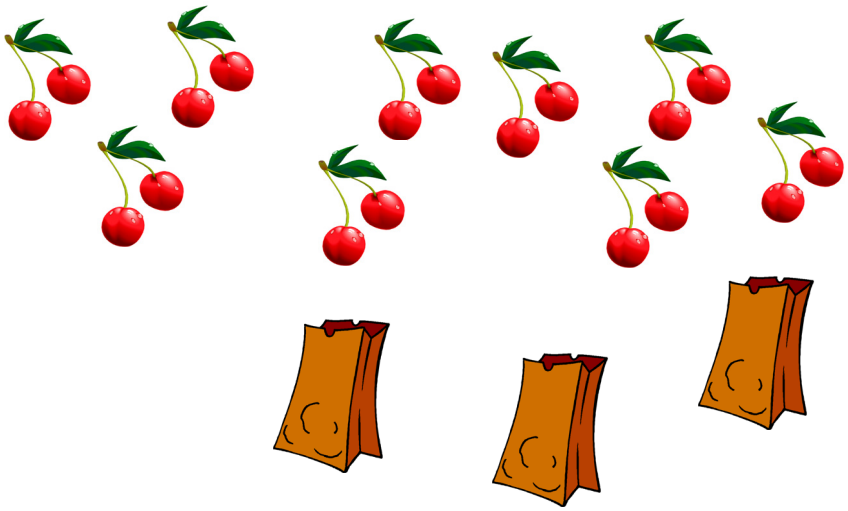

Daniëlle heeft 9 paar kersen. Er worden steeds 3 paar in een zak gedaan.

6.

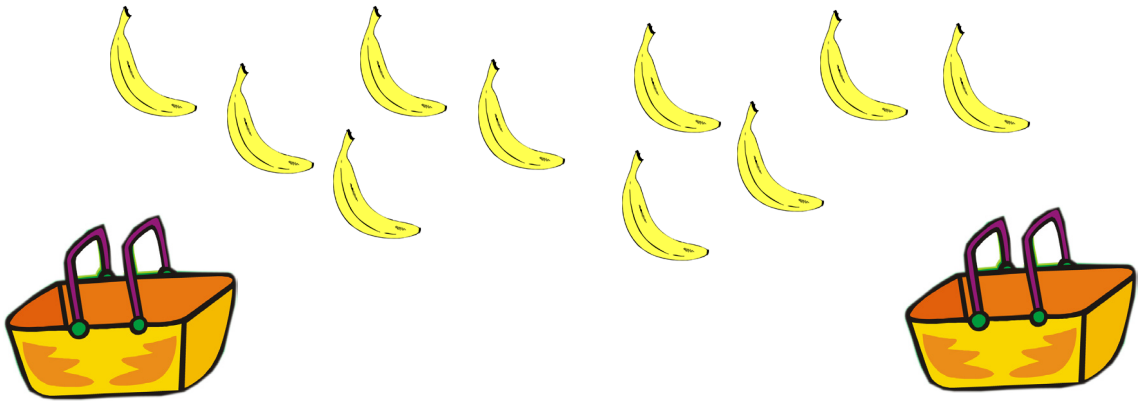

Daniëlle heeft 10 bananen. Er worden steeds 5 stuks in een mand gelegd.

JI © Aduis