Brüche geometrisch dargestellt

1 Schreibe die folgenden Darstellungen als Bruch und als Wort darunter! Wenn möglich, kürze den Bruch!

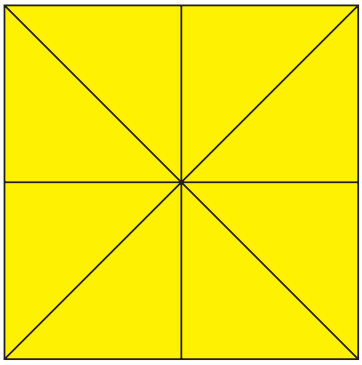

$\frac{1}{1}$ ein Ganzes

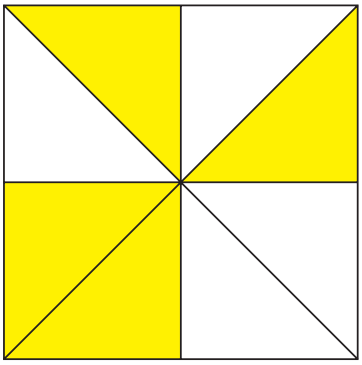

— _____

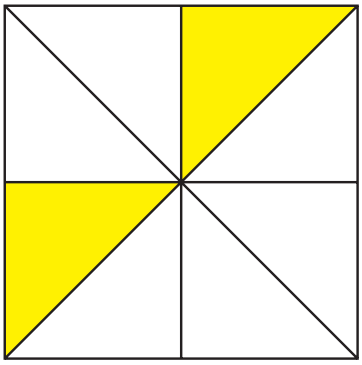

— _____

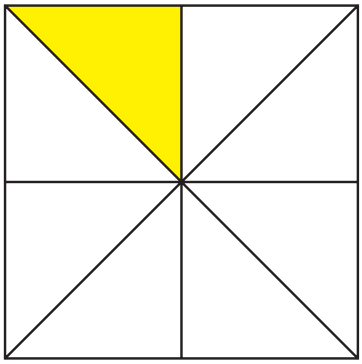

— _____

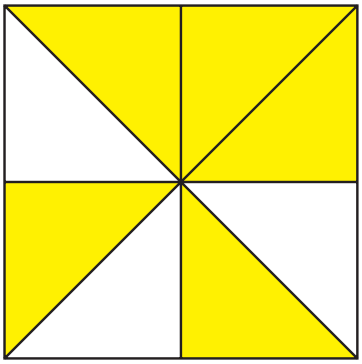

— _____

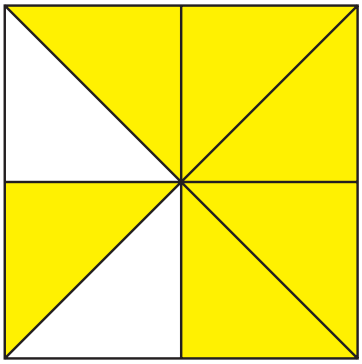

— _____

2 Du siehst Gläser mit einer bestimmten Menge Wasser darin. Welcher Bruchteil fehlt noch auf einen Ganzen Liter (bis das Glas voll ist) ?

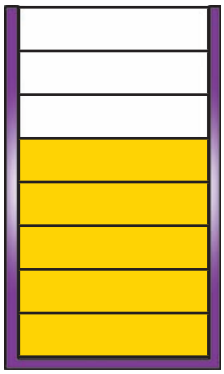

—

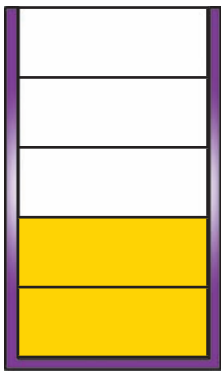

—

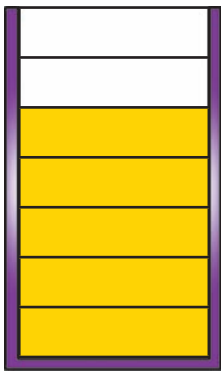

—

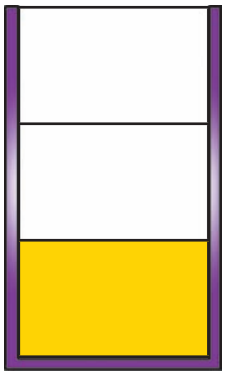

—

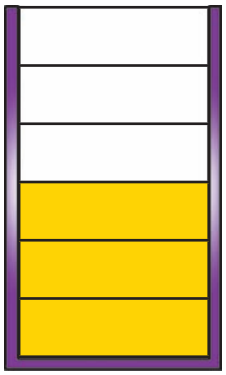

—

JI © Aduis