Geld uit de spaarpot tellen

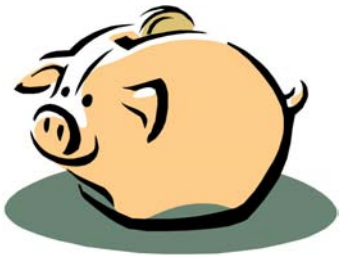

Hoeveel geld bevindt zich in elke spaarpot?
Noteer het totaalbedrag in het vakje.

1€ 2€ 2€ 1€ 1€

10€ 20€ 10€

47 €

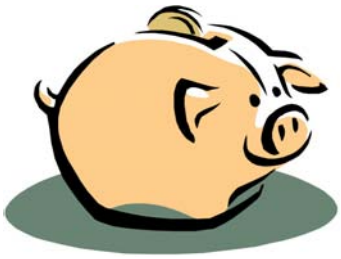

1€ 2€ 2€ 1€ 2€

10€ 50€ 10€ 5€

83 €

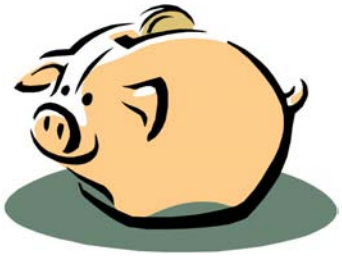

50€ 1€ 20€ 2€ 10€ 5€ 1€

89 €

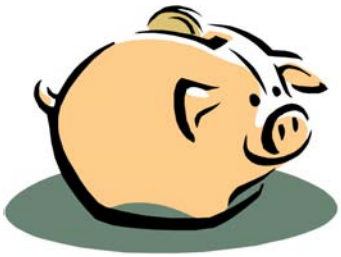

5€ 2€ 1€ 20€ 1€ 20€ 2€ 1€

52 €

JI © Aduis